Vymaľuj zadný počet srdiečok

3 ♡♡♡♡♡♡♡

2 ♡♡♡♡♡♡♡

5 ♡♡♡♡♡♡♡

4 ♡♡♡♡♡♡♡

7 ♡♡♡♡♡♡♡

6 ♡♡♡♡♡♡♡

Dokresli druhú polovicu obrázku tak, aby vznikli srdcia

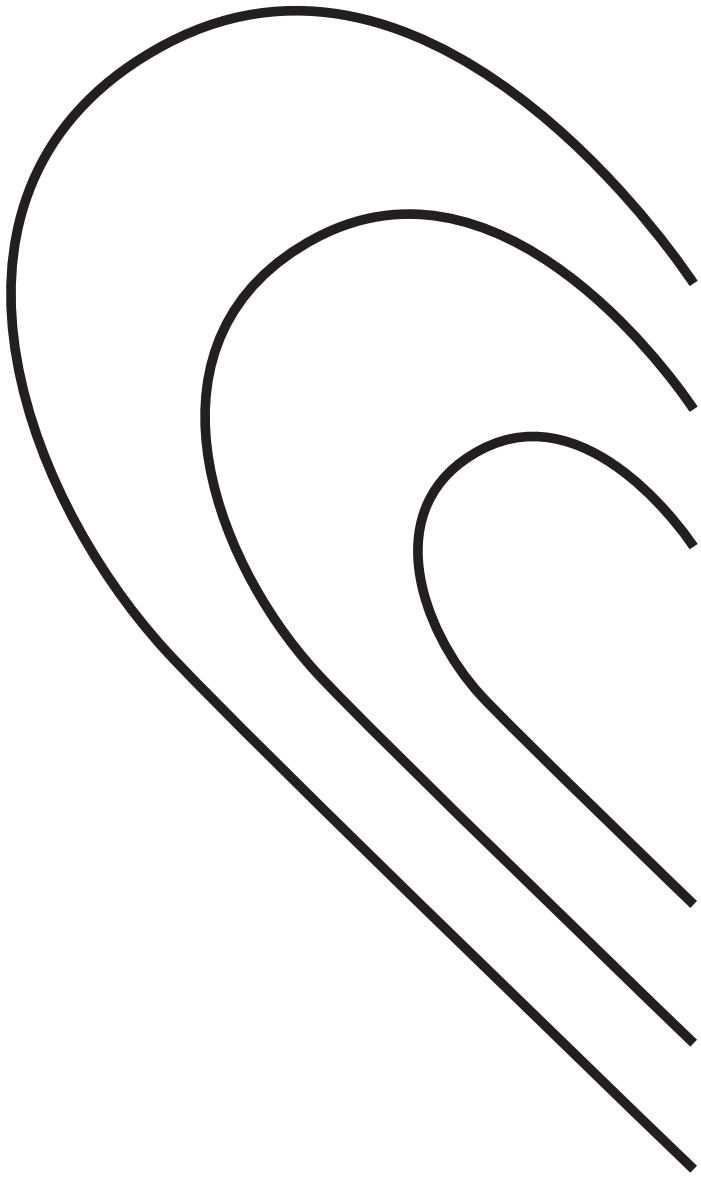

Spočítaj ovocie v každom rámčeku a zkrúžkuj, koľko ho je.

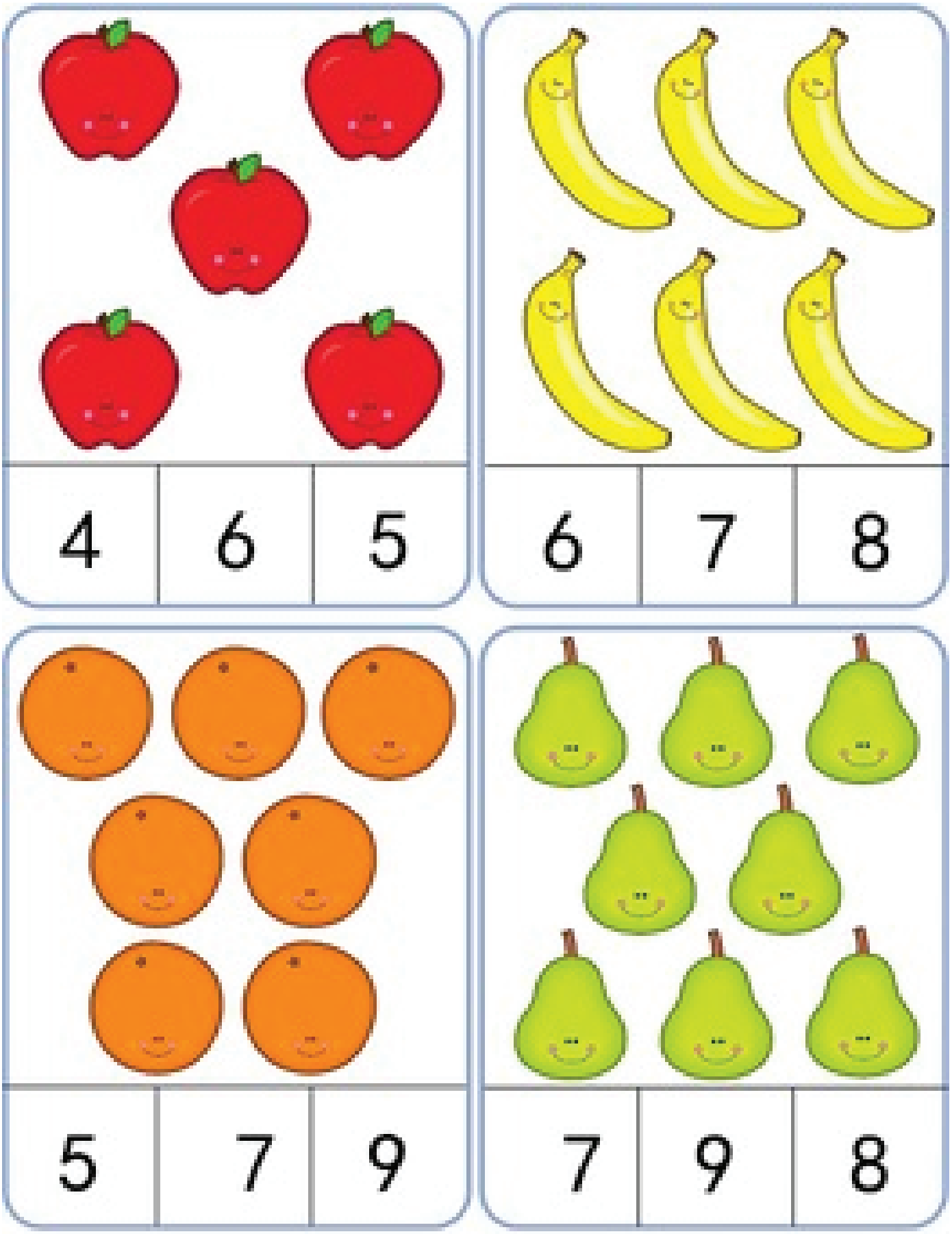

© Sue's Study Room 2015

NASEDETICKY.SK
pre úsmev vašich detí

e E

Meno: _____

e e e e e

E E E E E

e e e e e e e e

e e e e e e e e

E E E E E E E E

E E E E E E E E

e E e E e E e E

e E e E e E e E

Píšeme čísla

NASEDETICKY.SK
pre úsmev vašich detí

Meno: _____

9

0